Padre

ESPAÑOL | CHINO

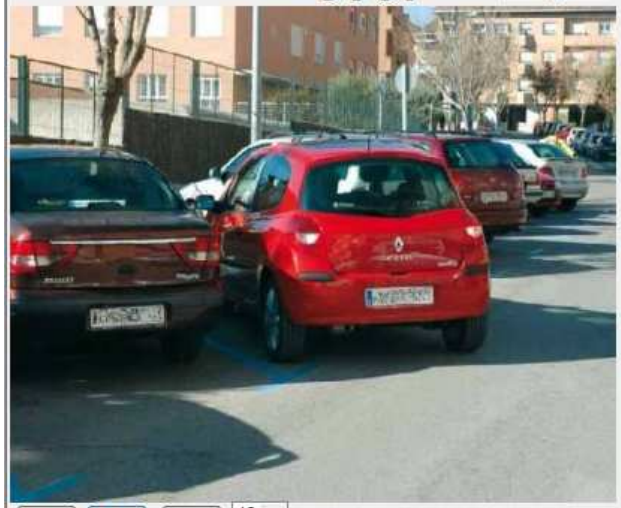

Como norma general, ¿en qué vías está prohibido circular marcha atrás?

TEST NUM. 3007 | 1

A — En todas las vías, salvo como complemento a determinadas maniobras.

B — Sólo en las autopistas y autovías.

C — Sólo en las vías urbanas.

10 15 20 | 1

Salir | Siguiente

AUTOESCUELAS Pepe mena

Padre

ESPAÑOL | CHINO

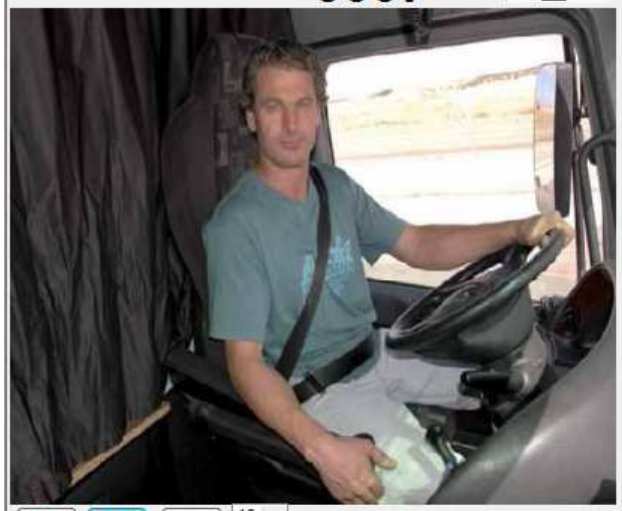

La cinta torácica del cinturón de seguridad debe colocarse sobre...

TEST NUM. 3007 2

A el cuello.

B la clavícula, a medio camino entre el hombro y el cuello.

C el hombro.

10 15 20 1

Salir | Siguiente

AUTOESCUELAS Pepe mena

Padre

ESPAÑOL | CHINO

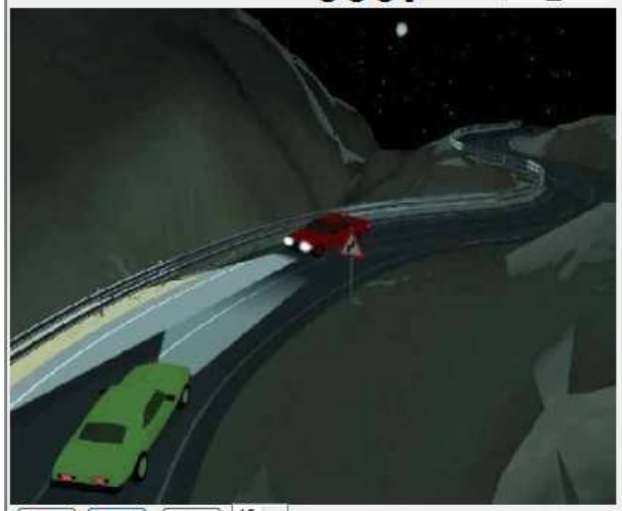

El vehículo rojo...

TEST NUM. 3007 | 3

10 15 20 | 1

Salir | Siguiente

A debe cambiar la luz larga por la corta al cruzarse con el vehículo verde.

B debe seguir circulando con la luz larga en la curva.

C debe apagar las luces para no deslumbrar al conductor del vehículo verde.

AUTOESCUELAS Pepe mena

Padre

ESPAÑOL | CHINO

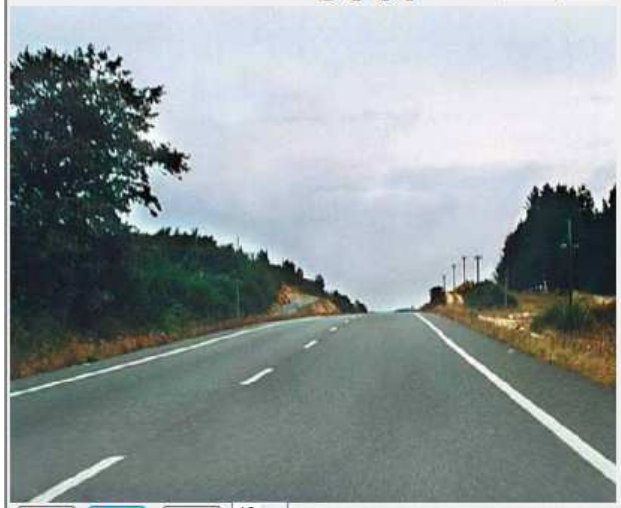

¿Le está permitido parar su motocicleta en la parte transitable del arcén de una vía interurbana?

TEST NUM. 3007 | 4

A — Sí, pero sólo por tiempo inferior a dos minutos.

B — Sí, siempre que sea para tomar o dejar a una persona.

C — No.

10 15 20 | 1

Salir | Siguiente

AUTOESCUELAS Pepe mena

Padre

ESPAÑOL | CHINO

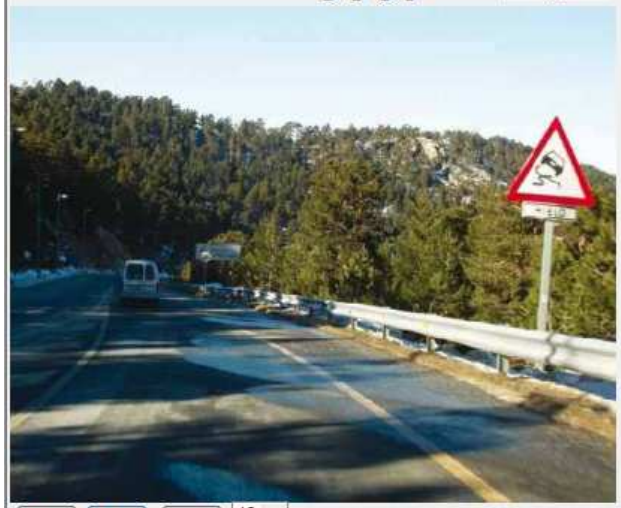

Para conducir con hielo en la calzada de una forma preventiva debe...

TEST NUM. 3007 5

A disminuir la velocidad y utilizar marchas cortas.

B disminuir la velocidad y utilizar marchas largas.

C tener especial cuidado durante el día.

10 15 20 1

Salir | Siguiente

AUTOESCUELAS Pepe mena

Padre

ESPAÑOL | CHINO

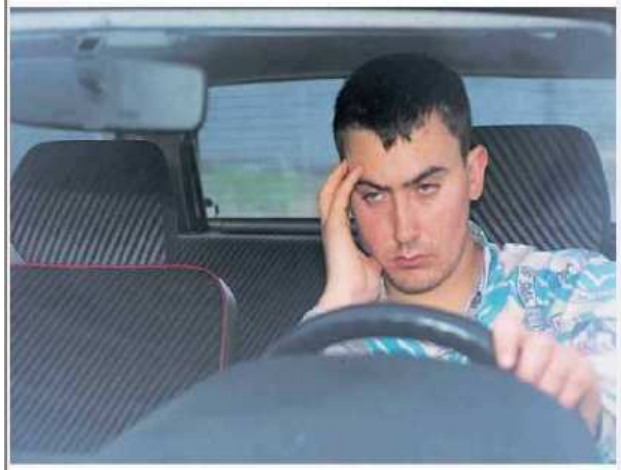

La fatiga en el conductor...

TEST NUM. 3007 6

A produce dolores en la nuca y en la espalda.

B hace que tome decisiones más acertadas.

C provoca reacciones más rápidas.

10 15 20 1

Salir | Siguiente

AUTOESCUELAS Pepe mena

Padre

ESPAÑOL | CHINO

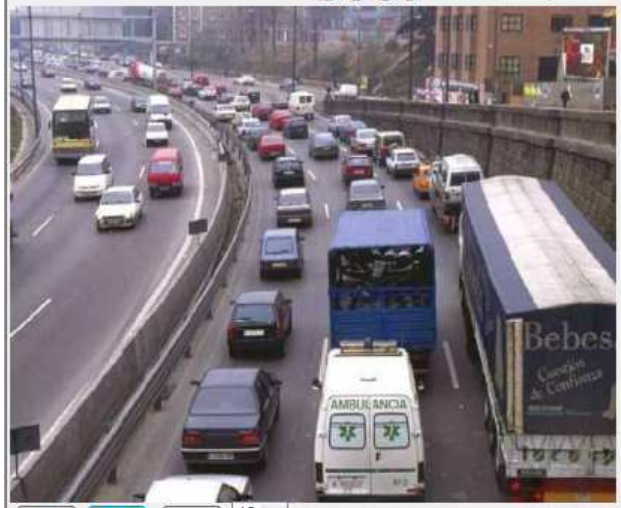

¿Cómo debe realizarse un cambio de carril en una vía saturada?

TEST NUM. 3007 | 7

10 15 20 | 1

Salir | Siguiente

A. Realizando la maniobra rápidamente para no estorbar.

B. Utilizando el arcén.

C. Advirtiéndolo con suficiente antelación.

AUTOESCUELAS Pepe mena

Padre

ESPAÑOL | CHINO

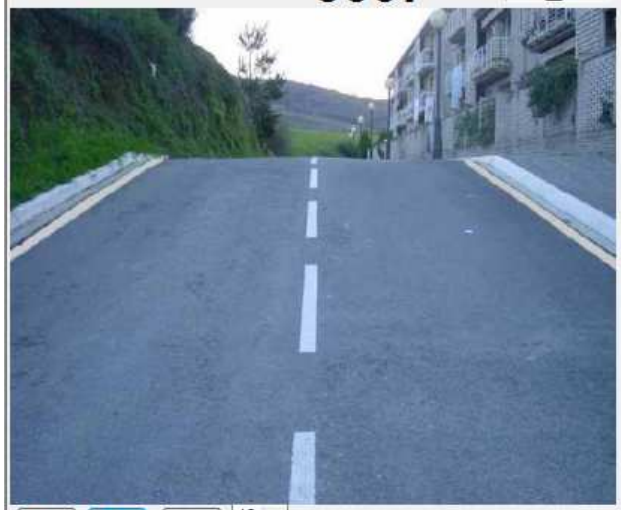

¿Puede estacionar en este tramo de vía?

TEST NUM. 3007 8

A No, porque es un cambio de rasante de visibilidad reducida.

B Sí, porque existe espacio suficiente.

C No, no se puede estacionar, pero sí parar.

10 15 20 1

Salir Siguiente

AUTOESCUELAS Pepe mena

Padre

ESPAÑOL | CHINO

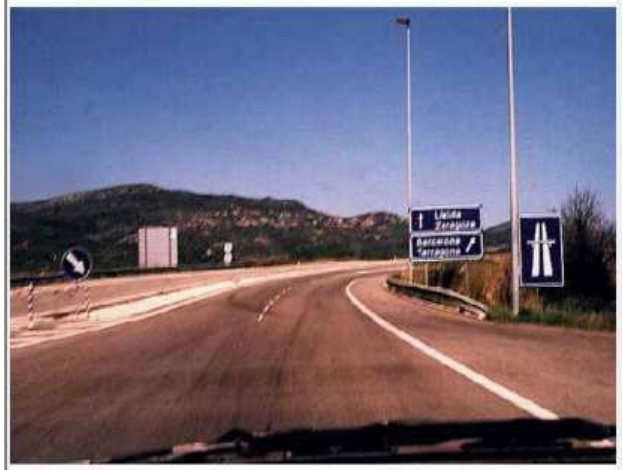

Circula con un turismo por esta autopista, ¿qué velocidad se considera anormalmente reducida?

TEST NUM. 3007 9

A La menor de 60 km/h.

B La menor de 70 km/h.

C La menor de 50 km/h.

10 15 20 1

Salir | Siguiente

AUTOESCUELAS Pepe mena

Padre

ESPAÑOL | CHINO

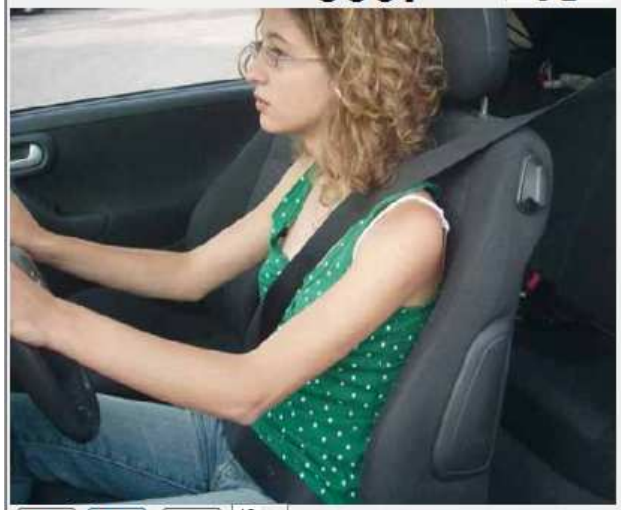

¿Qué factores favorecen las distracciones en la conducción?

TEST NUM. 3007 | 10

A El estrés, el consumo de alcohol y la fatiga.

B La falta de experiencia al volante.

C Las enfermedades respiratorias.

10 15 20 | 1

Salir | Siguiente

AUTOESCUELAS Pepe mena

Padre

ESPAÑOL | CHINO

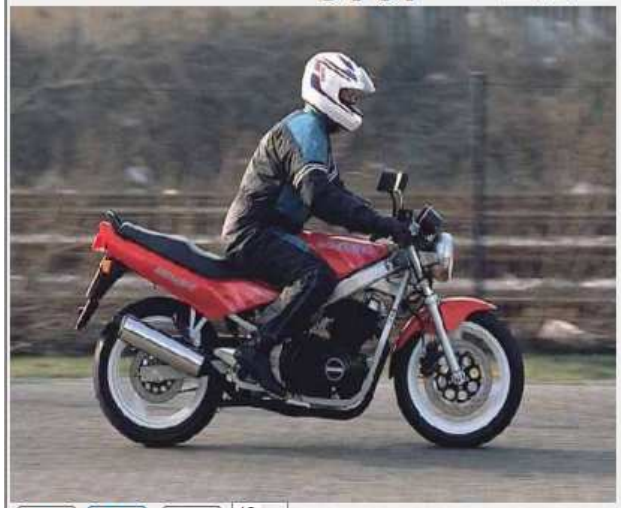

Si la velocidad máxima que alcanza una motocicleta es inferior a 100 kilómetros por hora, ¿cuántos retrovisores debe llevar?

TEST NUM. 3007 | 11

A — Uno obligatorio en el lado izquierdo, y opcionalmente otro en el lado derecho.

B — Dos, uno a cada lado de la motocicleta.

C — Uno obligatorio en el lado derecho y opcionalmente otro en el lado izquierdo.

10 15 20 | 1

Salir | Siguiente

AUTOESCUELAS Pepe mena

Padre

ESPAÑOL | CHINO

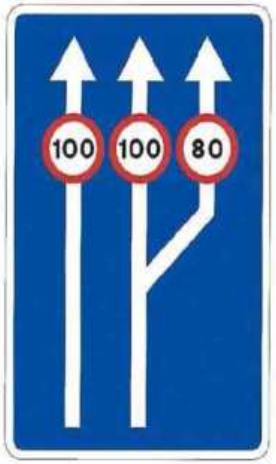

Circula a 70 km/h, ¿por qué carril es obligatorio circular?

TEST NUM. 3007 | 12

A Por el que mejor convenga a mi destino.

B Por el del centro.

C Por el de la derecha.

10 15 20 1

Salir | Siguiente

AUTOESCUELAS Pepe mena

Padre

ESPAÑOL | CHINO

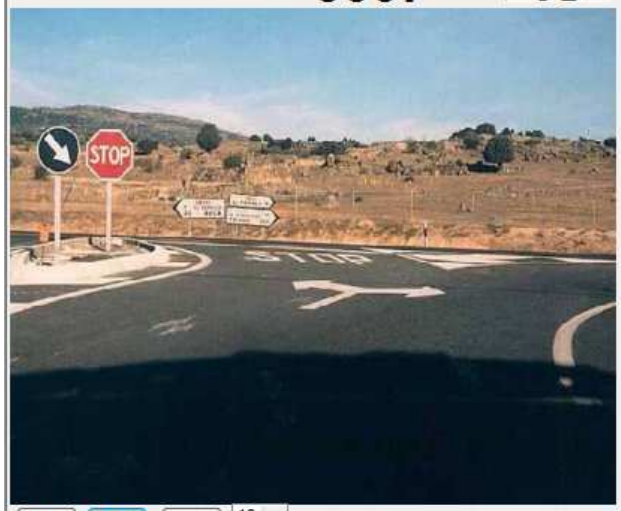

La señal circular azul, ¿qué indica?

TEST NUM. 3007 13

A Me obliga a pasar por el lado derecho de la isleta.

B Me obliga a girar a la derecha.

C Me aconseja mirar la señal de stop.

10 15 20 1

Salir Siguiente

AUTOESCUELAS Pepe mena

Padre

ESPAÑOL | CHINO

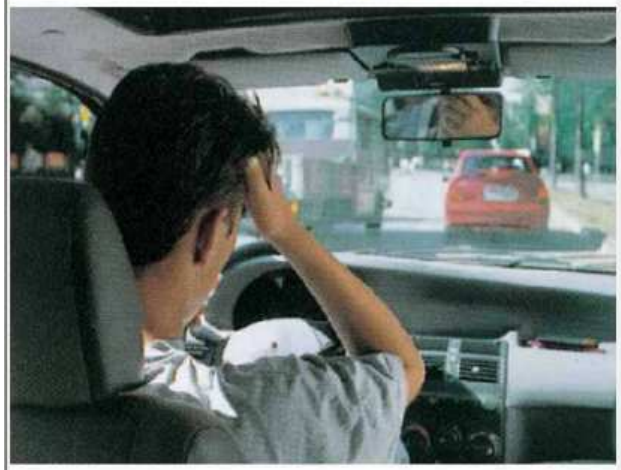

El alcohol, la fatiga y la velocidad excesiva, ¿de qué factor de riesgo forman parte?

TEST NUM. 3007 | 14

A Del factor humano.

B Del factor vehículo.

C Del factor vía y entorno.

10 15 20 | 1

Salir | Siguiente

AUTOESCUELAS Pepe mena

Padre

ESPAÑOL | CHINO

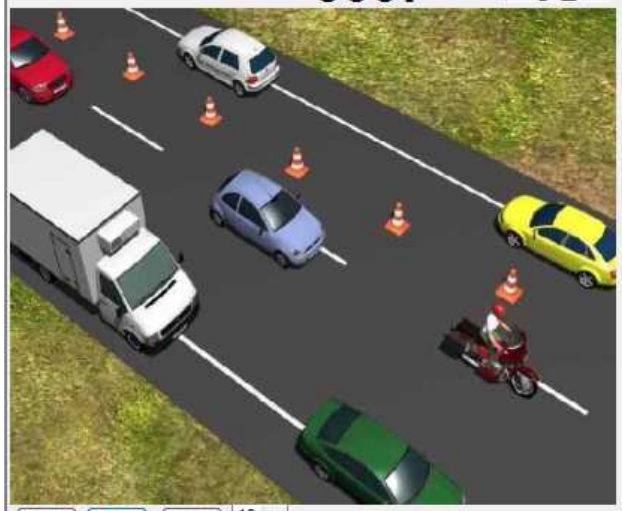

En esta vía se ha habilitado un carril adicional, ¿a qué velocidad como máximo circulará el vehículo amarillo?

TEST NUM. 3007 | 15

A la genérica de la vía.

A 80 kilómetros por hora.

A 60 kilómetros por hora.

A

B

C

10 15 20 | 1

Salir | Siguiente

AUTOESCUELAS Pepe mena

Padre

ESPAÑOL | CHINO

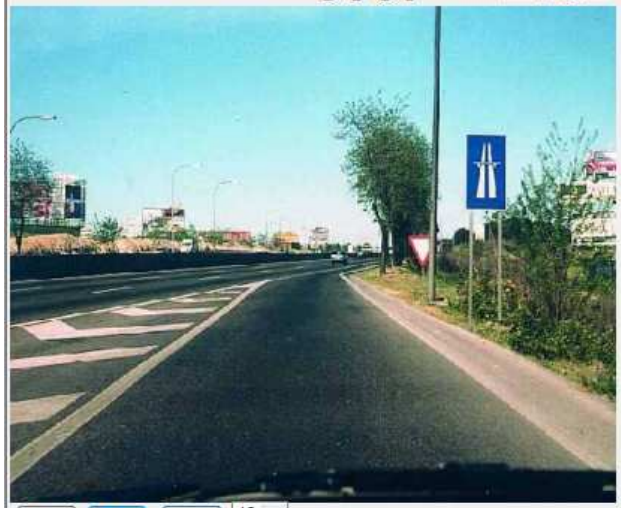

Al incorporarse a una autopista, ¿puede pisar la zona de cebreado?

TEST NUM. 3007 16

A No, está prohibido.

B Sí, para acortar la duración de la maniobra.

C Sí, si ya he alcanzado en ese punto la velocidad adecuada para incorporarme a la circulación.

10 15 20 1

Salir | Siguiente

AUTOESCUELAS Pepe mena

Padre

ESPAÑOL | CHINO

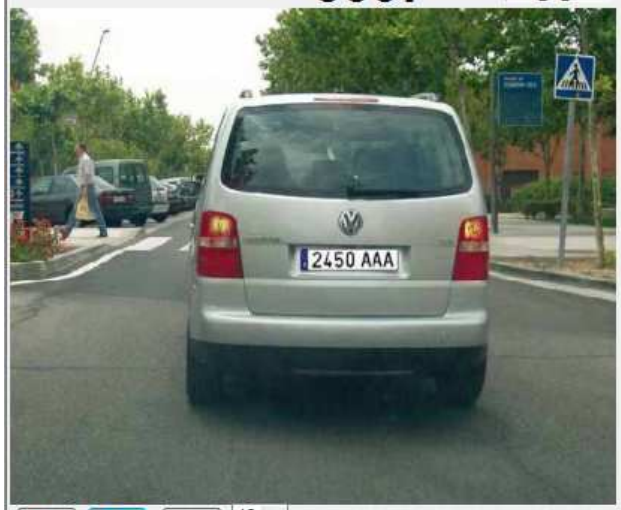

Los sistemas de seguridad activa incluyen...

TEST NUM. 3007 | 17

A alumbrado, neumáticos, frenos, suspensión y dirección.

B chasis, carrocería, cinturones de seguridad, airbags, reposacabezas y casco.

C frenos, neumáticos, carrocería, airbags y cinturones de seguridad.

10 15 20 | 1

Salir | Siguiente

AUTOESCUELAS Pepe mena

Padre

ESPAÑOL | CHINO

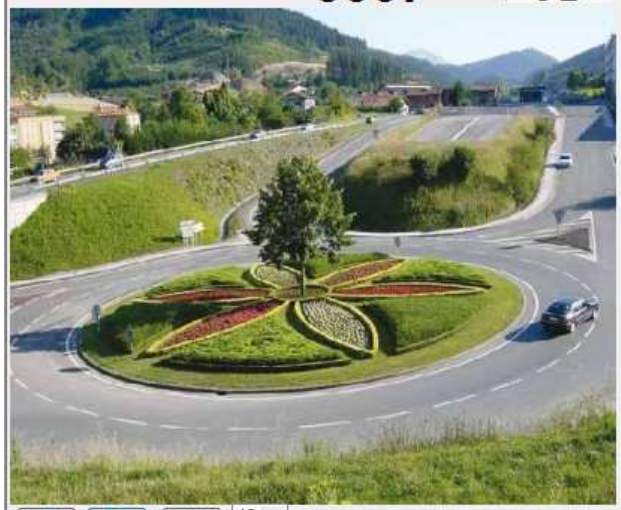

Para atravesar una glorieta, los peatones están obligados a...

TEST NUM. 3007 | 18

A — cruzar por el centro, si pueden hacerlo de forma segura.

B — rodearla por la acera o el arcén.

C — cruzarla por el camino más corto.

10 15 20 | 1

Salir | Siguiente

AUTOESCUELAS Pepe mena

Padre

ESPAÑOL | CHINO

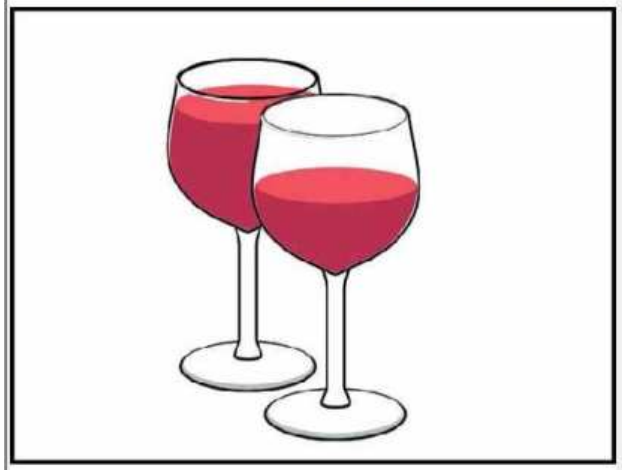

Si durante la comida ha consumido alcohol, aunque sólo sean cantidades pequeñas, ¿cómo afecta a la conducción?

TEST NUM. 3007 | 19

A — Altera la concentración y aumenta el tiempo de reacción.

B — Produce trastornos de atención y aumenta la capacidad de reacción.

C — No afecta a la conducción porque la comida contrarresta su efecto..

10 15 20 | 1

Salir | Siguiente

AUTOESCUELAS Pepe mena

Padre

ESPAÑOL | CHINO

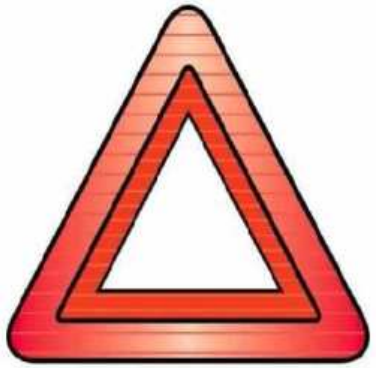

¿Puede el conductor de un turismo circular con un solo dispositivo de preseñalización de peligro?

TEST NUM. 3007 20

A No, debe llevar dos dispositivos.

B Sí, debe llevar sólo un dispositivo.

C No, debe llevar tres dispositivos.

10 15 20 1

Salir | Siguiente

AUTOESCUELAS Pepe mena

Padre

ESPAÑOL | CHINO

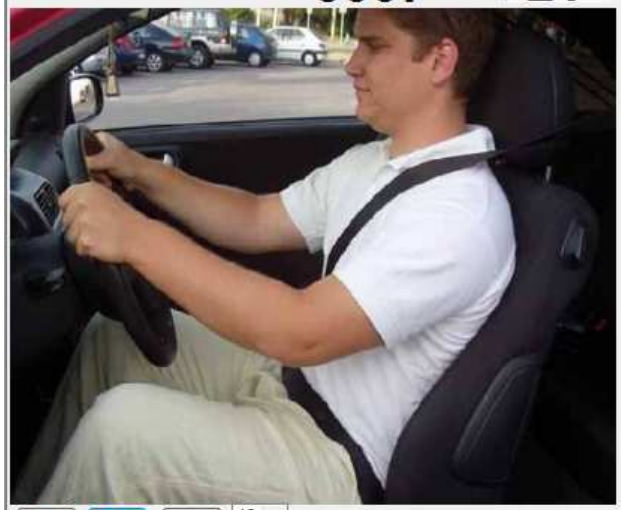

¿Se pueden sufrir más distracciones por los efectos del alcohol?

TEST NUM. 3007 | 21

A — Sí, especialmente en situaciones complejas.

B — No.

C — No, si la tasa de alcoholemia es inferior a la máxima permitida.

10 15 20 | 1

Salir | Siguiente

AUTOESCUELAS Pepe mena

Padre

ESPAÑOL | CHINO

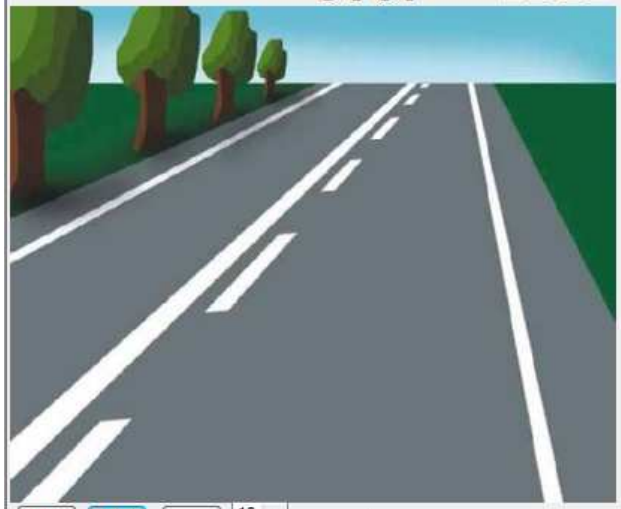

Hay una marca longitudinal continua adosada a otra discontinua, ¿cuál de las dos se debe tener en cuenta?

TEST NUM. 3007 | 22

A Ninguna de las dos.

B La marca situada en el lado contrario por el que se circula.

C La marca situada en el lado por el que se circula.

10 15 20 | 1

Salir | Siguiente

AUTOESCUELAS Pepe mena

Padre

ESPAÑOL | CHINO

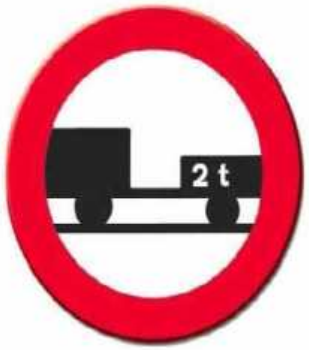

Esta señal, ¿prohíbe la entrada a los camiones?

TEST NUM. 3007 | 23

A Sí, en cualquier caso.

B No.

C Sólo si la masa máxima del camión no supera las 2 toneladas.

10 15 20 | 1

Salir | Siguiente

AUTOESCUELAS Pepe mena

Padre

ESPAÑOL | CHINO

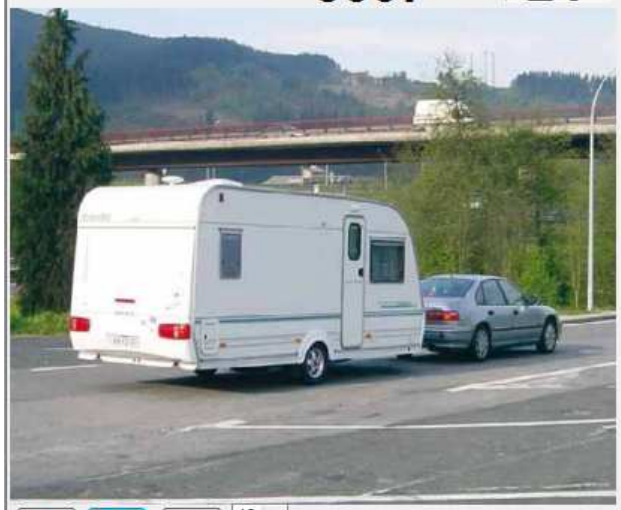

Con el permiso B, ¿está permitido conducir un turismo de 3.000 kg de M.M.A y un remolque de 800 kg de M.M.A?

TEST NUM. 3007 | 24

A — Sí, porque no excede la masa máxima autorizada del conjunto.

B — No, para conducir este conjunto es necesario el permiso B+E.

C — Sí, con una antigüedad del permiso superior a 3 años.

10 15 20 | 1

Salir | Siguiente

AUTOESCUELAS Pepe mena

Padre

ESPAÑOL | CHINO

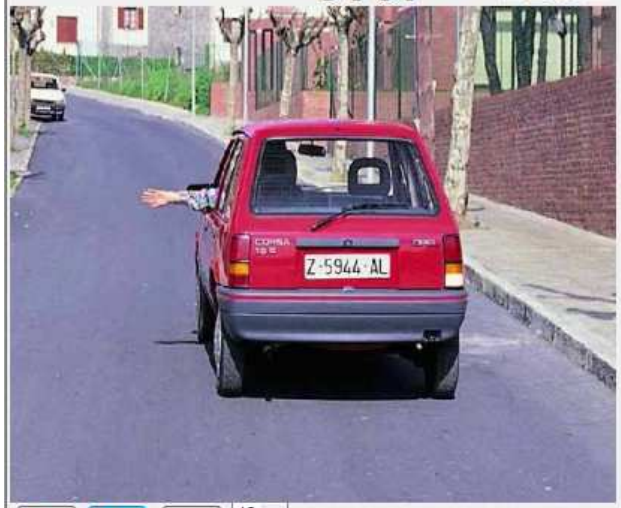

¿Qué está indicando este conductor con el brazo?

TEST NUM. 3007 25

A Que va a ir marcha atrás.

B Que va a empezar a circular.

C Que va a girar a la izquierda.

10 15 20 1

Salir | Siguiente

AUTOESCUELAS Pepe mena

Padre

ESPAÑOL | CHINO

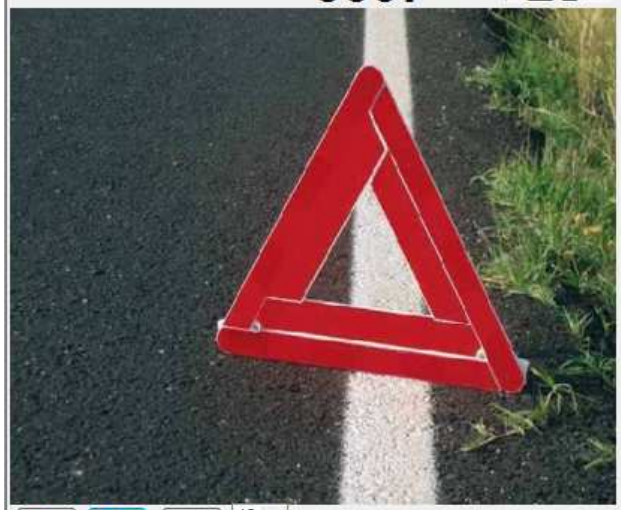

¿Está permitido colocar los triángulos de preseñalización de peligro a menos de 50 metros del vehículo averiado?

TEST NUM. 3007 | 26

A — No, deben estar al menos a 100 metros.

B — Sí, a esa distancia ya son visibles.

C — No.

10 15 20 | 1

Salir | Siguiente

AUTOESCUELAS Pepe mena

Padre

ESPAÑOL | CHINO

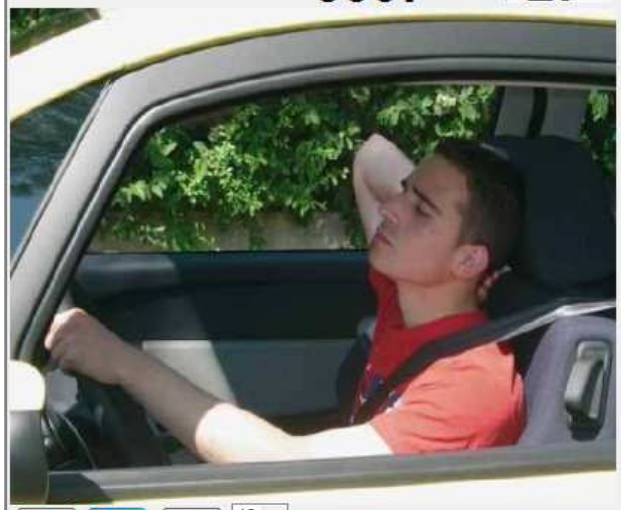

¿Qué circunstancias del conductor pueden favorecer la aparición de la fatiga?

TEST NUM. 3007 27

A Circular a velocidad moderada.

B Mantener los hábitos normales de conducción.

C Mantener posturas inadecuadas en el asiento.

10 15 20 2

Salir | Siguiente

AUTOESCUELAS Pepe mena

Padre

ESPAÑOL | CHINO

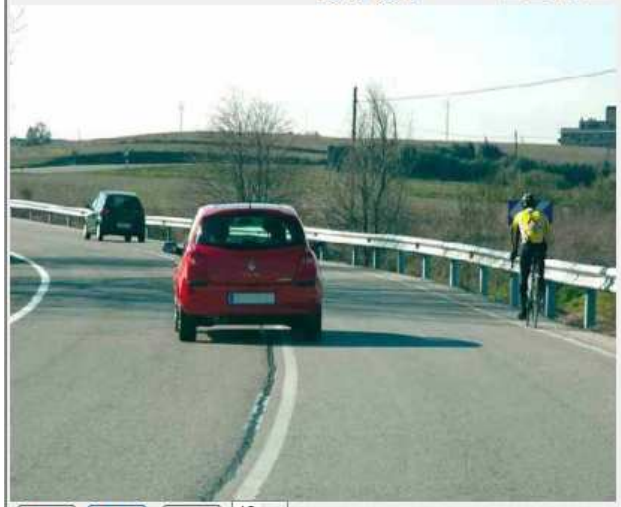

Al adelantar al ciclista que aparece en la fotografía, ¿es obligatorio invadir el carril de sentido contrario de la calzada?

TEST NUM. 3007 | 28

A — Sí.

B — No.

C — No, porque está prohibido adelantar a los ciclistas.

10 15 20 | 1

Salir | Siguiente

AUTOESCUELAS Pepe mena

Padre

ESPAÑOL | CHINO

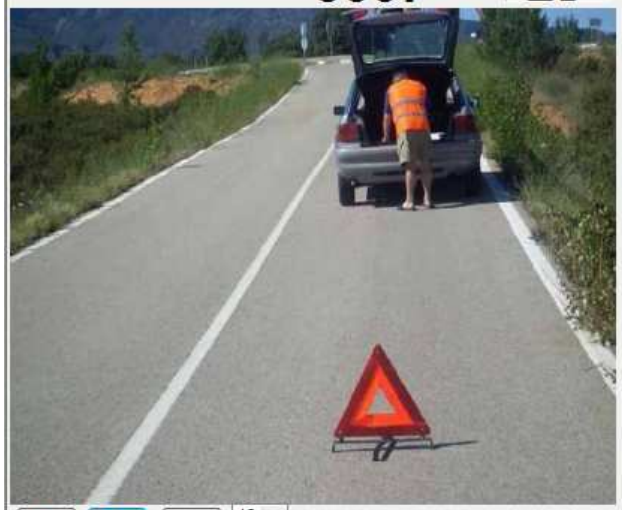

Para rebasar un obstáculo, ¿puede desplazarse al carril contiguo?

TEST NUM. 3007 29

A Sí, esté o no ocupado el otro carril.

B Sí, siempre que no esté ocupado dicho carril.

C No, en ningún caso.

10 15 20 1

Salir | Siguiente

AUTOESCUELAS Pepe mena

Padre

ESPAÑOL | CHINO

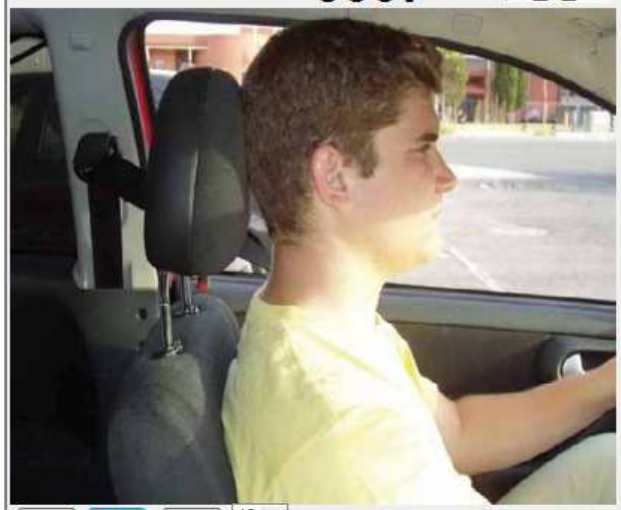

Una de las principales causas de accidente en personas jóvenes es...

TEST NUM. 3007 30

A el exceso de velocidad.

B la falta de reflejos.

C la falta de confianza en su capacidad de conducción.

10 15 20 1

Salir | Siguiente

AUTOESCUELAS Pepe mena

CorrectorEspañol3

CORRECTOR

TUS RESULTADOS

1 - a		11 - a		21 - a	
2 - b		12 - c		22 - c	
3 - a		13 - a		23 - b	
4 - c		14 - a		24 - a	
5 - b		15 - b		25 - a	
6 - a		16 - a		26 - c	
7 - c		17 - a		27 - c	
8 - a		18 - b		28 - a	
9 - a		19 - a		29 - b	
10 - a		20 - a		30 - a	

salir